RESOLVEMOS PROBLEMAS DE MATEMÁTICAS RELACIONADOS CON EL TABACO

Construye tu Mundo

PROBLEMA 1

Un paquete de tabaco cuesta alrededor de 2 euros. Calcula cuánto podría ahorrar un fumador o una fumadora que consume un paquete diario, en el supuesto de que dejara de fumar, durante una semana.
(Solución: 14 euros).

PROBLEMA 2

¿Cuánto ahorraría el fumador o la fumadora del problema anterior en un mes?
(Solución: 60 euros).

Y en un año?
(Solución: 730 euros).

PROBLEMA 3

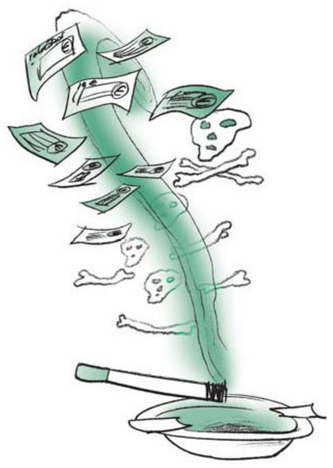

Si un paquete de tabaco cuesta alrededor de 2 euros, calcula el equivalente a paquetes de tabaco de los siguientes objetos:

– Una bicicleta que vale 100 euros.
(Solución: 50 paquetes).

– Una balsa hinchable que vale 60 euros.
(Solución: 30 paquetes).

– Una máquina de fotos que vale 120 euros.
(Solución: 60 paquetes).

– Una caja de acuarelas que vale 34 euros.
(Solución: 17 paquetes).

6º EPO